個別指導塾フォルテ

×

ゼル塾

FC MACHIDA ZELVIA

算数

答え合わせ

2年生

だい1せつ　どちらが広いか

2年生 だい1せつ どちらが広いか <前半しゅうりょう>

「バスケット」「サッカー」「テニス」の　コートを　広い　じゅんに　答えましょう。

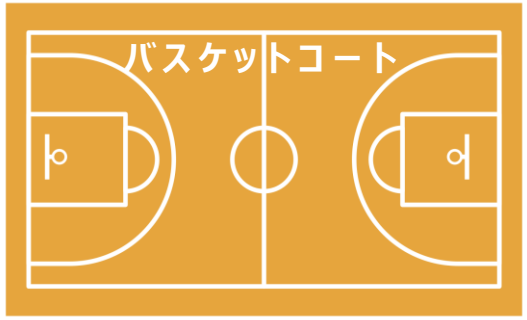

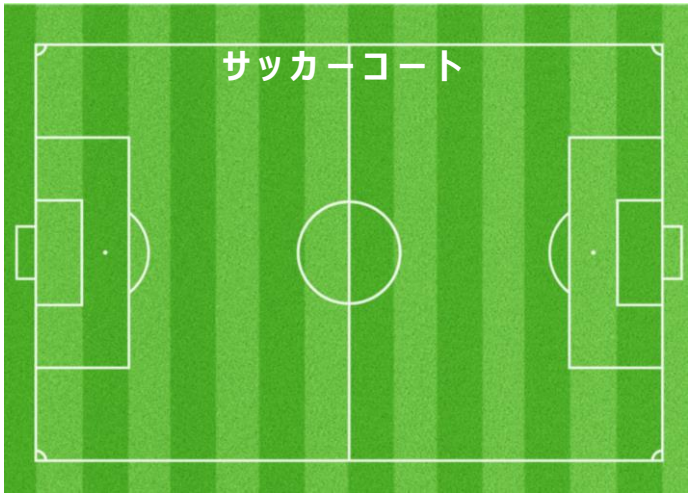

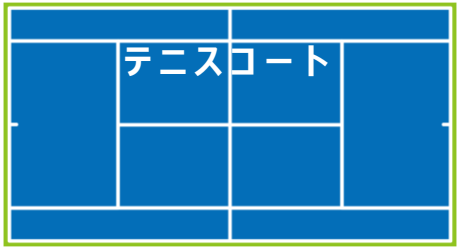

1番（　サッカーコート　）　2番（　バスケットコート　）　3番（　テニスコート　）

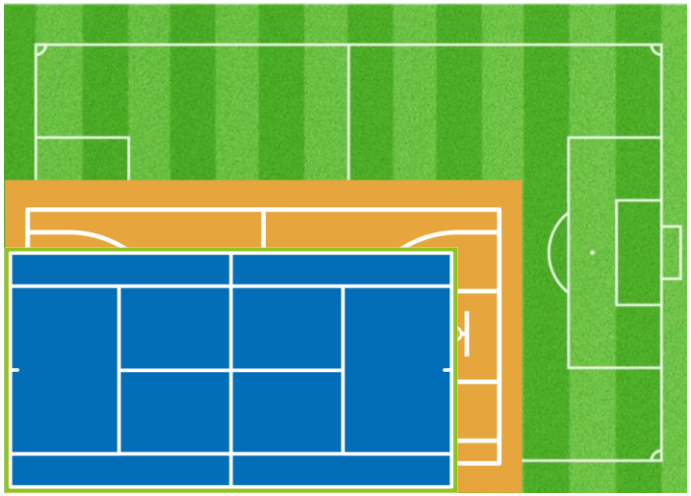

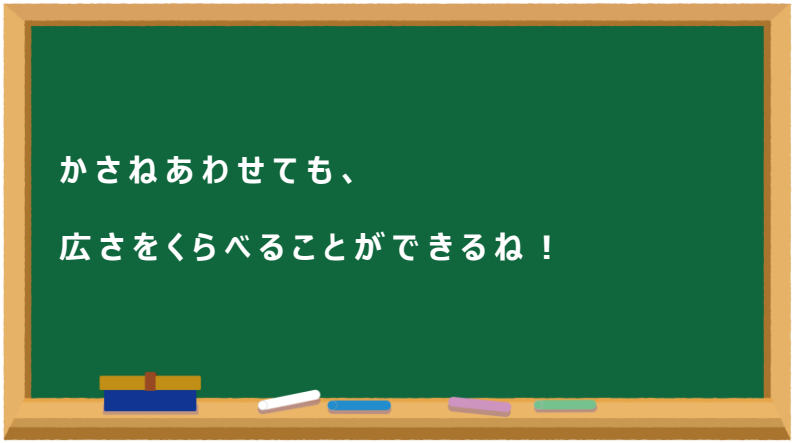

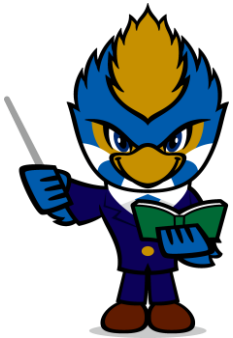

①Ａ・Ｂ・Ｃ・Ｄの　広さは　それぞれ　なんマス分ですか？

答え

Ａ：［　2　］マス分　　Ｂ：［　4　］マス分　　Ｃ：［　6　］マス分　　Ｄ：［　4　］マス分

②

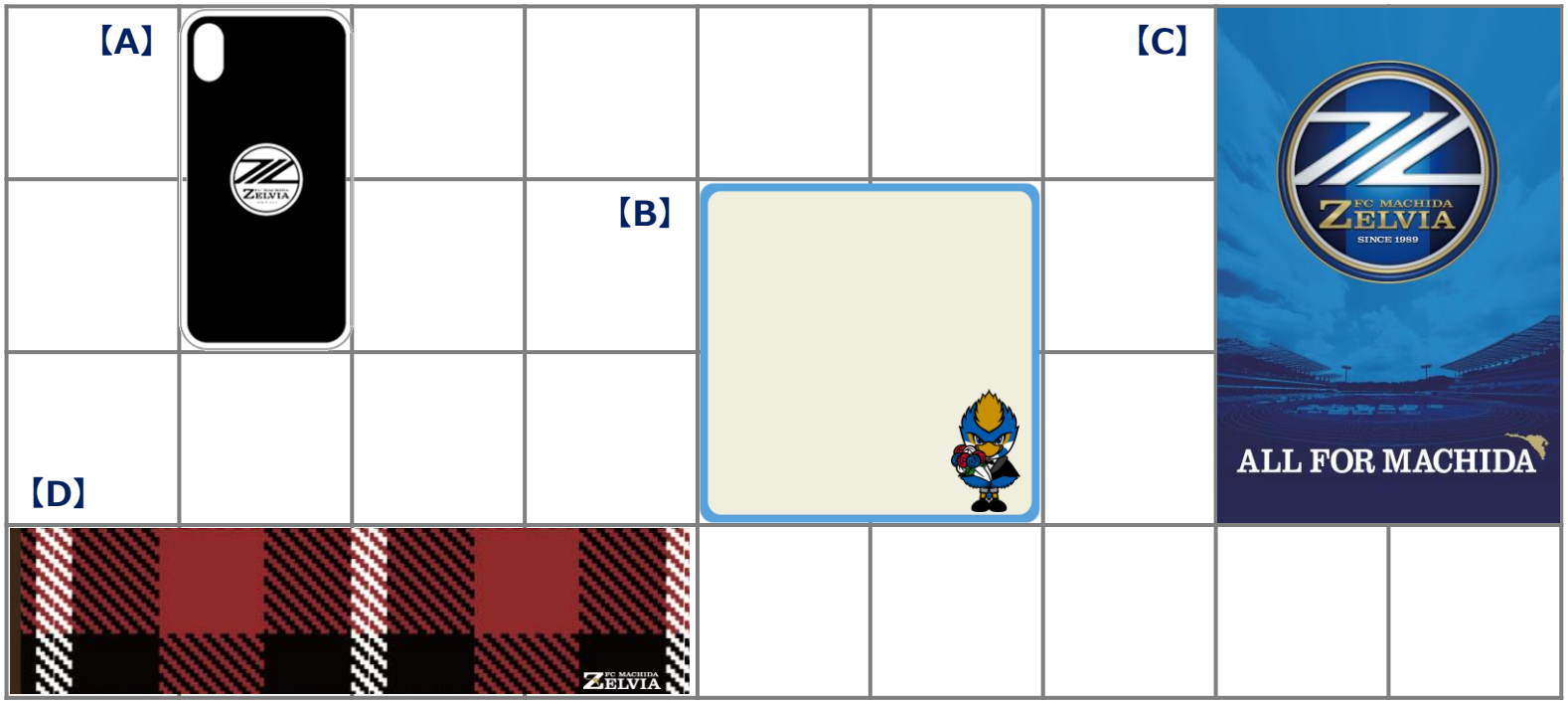

Ａ・Ｂ・Ｃ・Ｄのなかで　１番広いものは　１番せまいものよりも　なんマス分　広いですか。
　しきも考えてみよう！

しき

6－2＝4

答え

4マス分広い