個別指導塾フォルテ

×

ゼル塾

FC MACHIDA ZELVIA

さんすう

こたえあわせ

1ねんせい

だい7せつ　どちらがながいか

1ねんせい だい7せつ どちらがながいか <ぜんはんしゅうりょう>

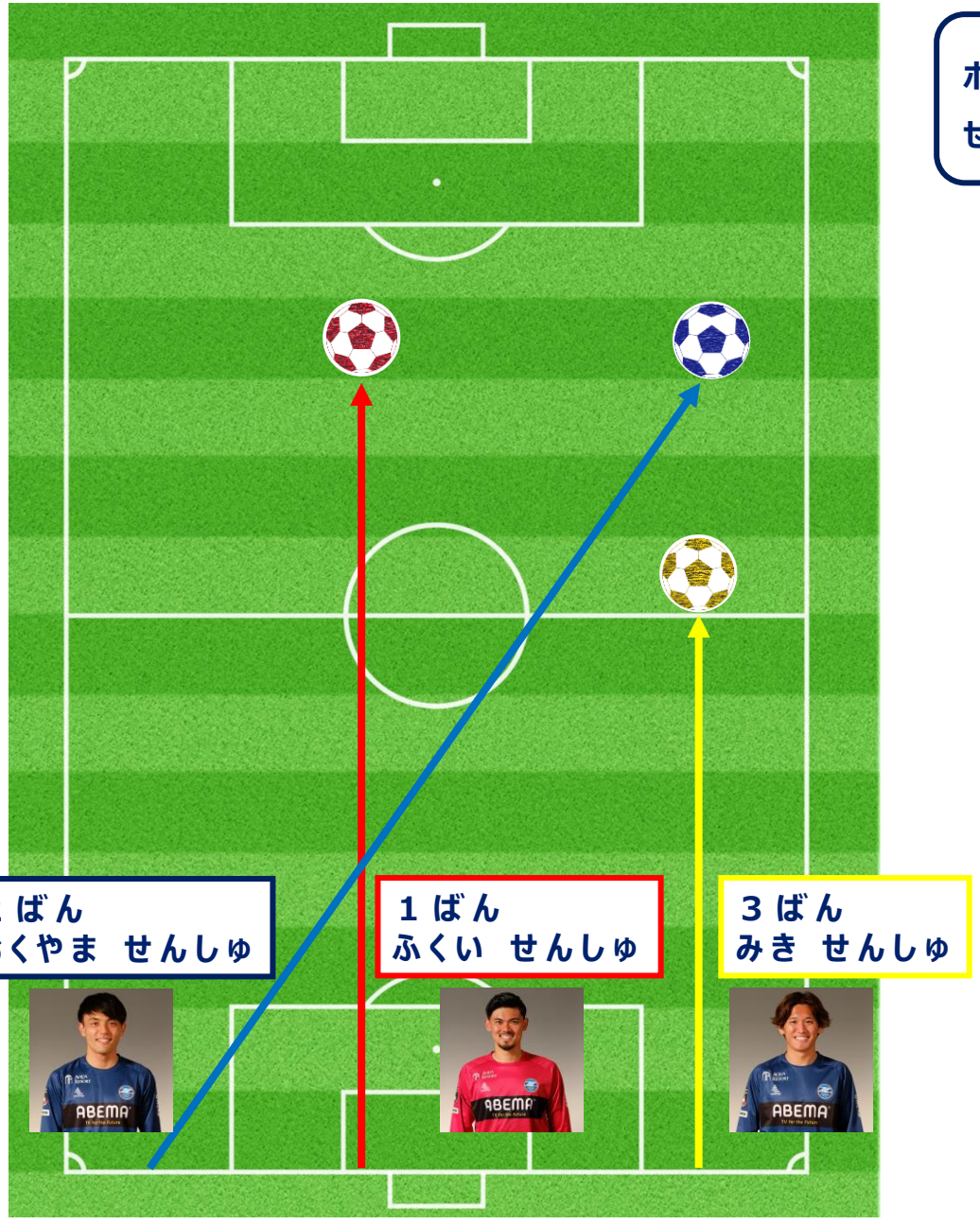

ボールを とばしたながさが ながいじゅんに
せんしゅの なまえを こたえましょう。

1 ばん

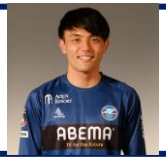

おくやま せんしゅ

2 ばん

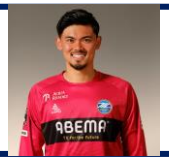

ふくい せんしゅ

3 ばん

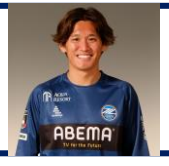

みき せんしゅ

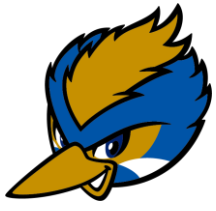

はじをそろえても、
ながさをくらべることができるね！

ながさを　しらべましょう。

①A、B、C、Dのながさは　それぞれ　なんマスぶん　ですか？

A	6	B	4	C	5	D	3

②

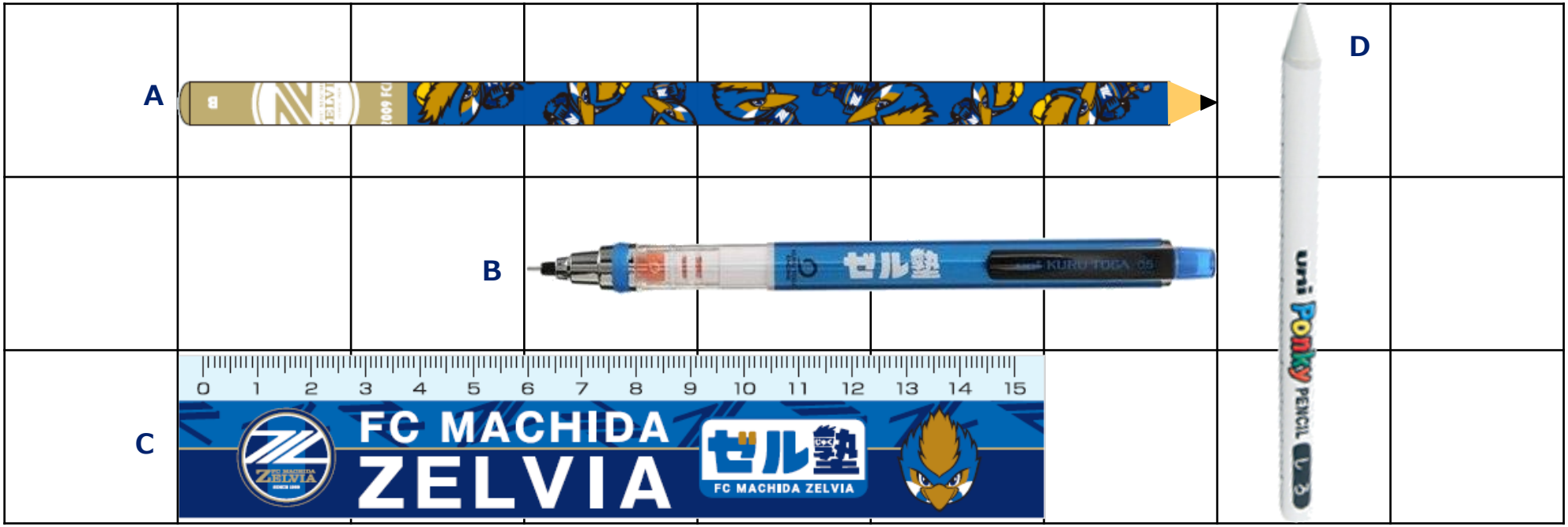

Aと　Bでは、　どちらが　なんマスぶん　ながいですか。（しきもかんがえてみよう！）

しき	6 - 4 = 2	こたえ	2