個別指導塾フォルテ

×

ゼル塾

FC MACHIDA ZELVIA

算数

答え合わせ

2年生

だい1せつ　どちらが広いか

2年生 だい1せつ どちらが広いか <前半しゅうりょう>

「バスケット」「サッカー」「テニス」の　コートを　広い　じゅんに　答えましょう。

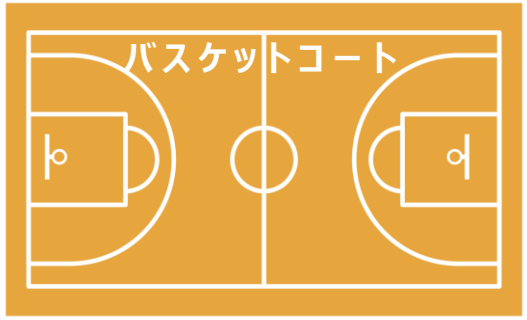

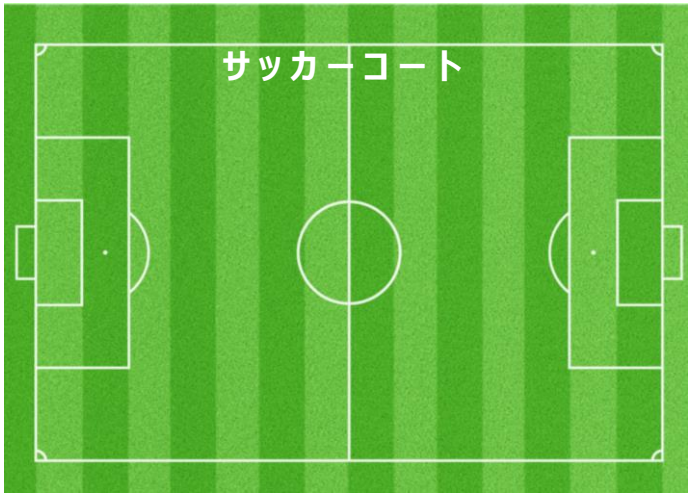

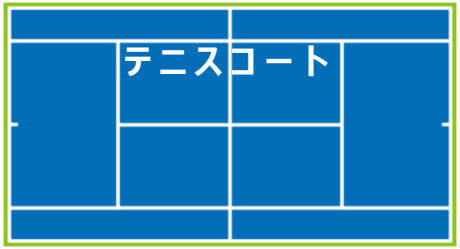

1番（　サッカーコート　）　2番（　バスケットコート　）　3番（　テニスコート　）

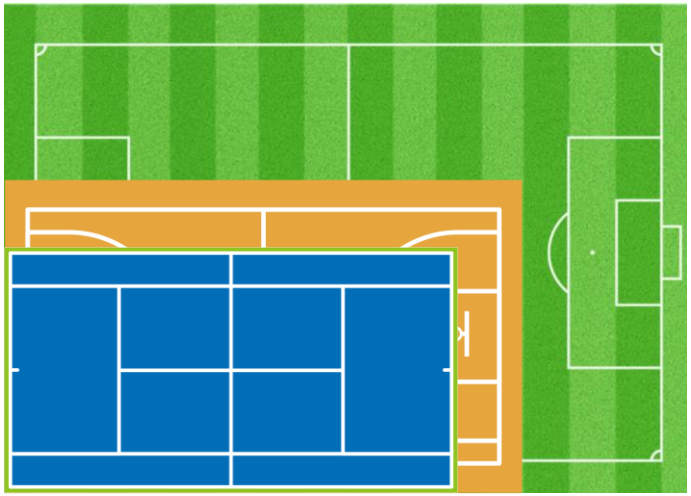

かさねあわせても、

広さをくらべることができるね！

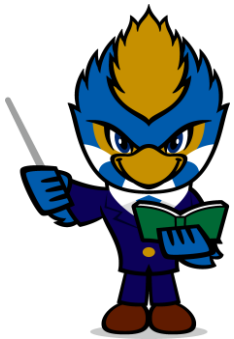

①A・B・C・Dの　広さは　それぞれ　なんマス分ですか？

答え

A：［　2　］マス分　　B：［　4　］マス分　　C：［　6　］マス分　　D：［　4　］マス分

②

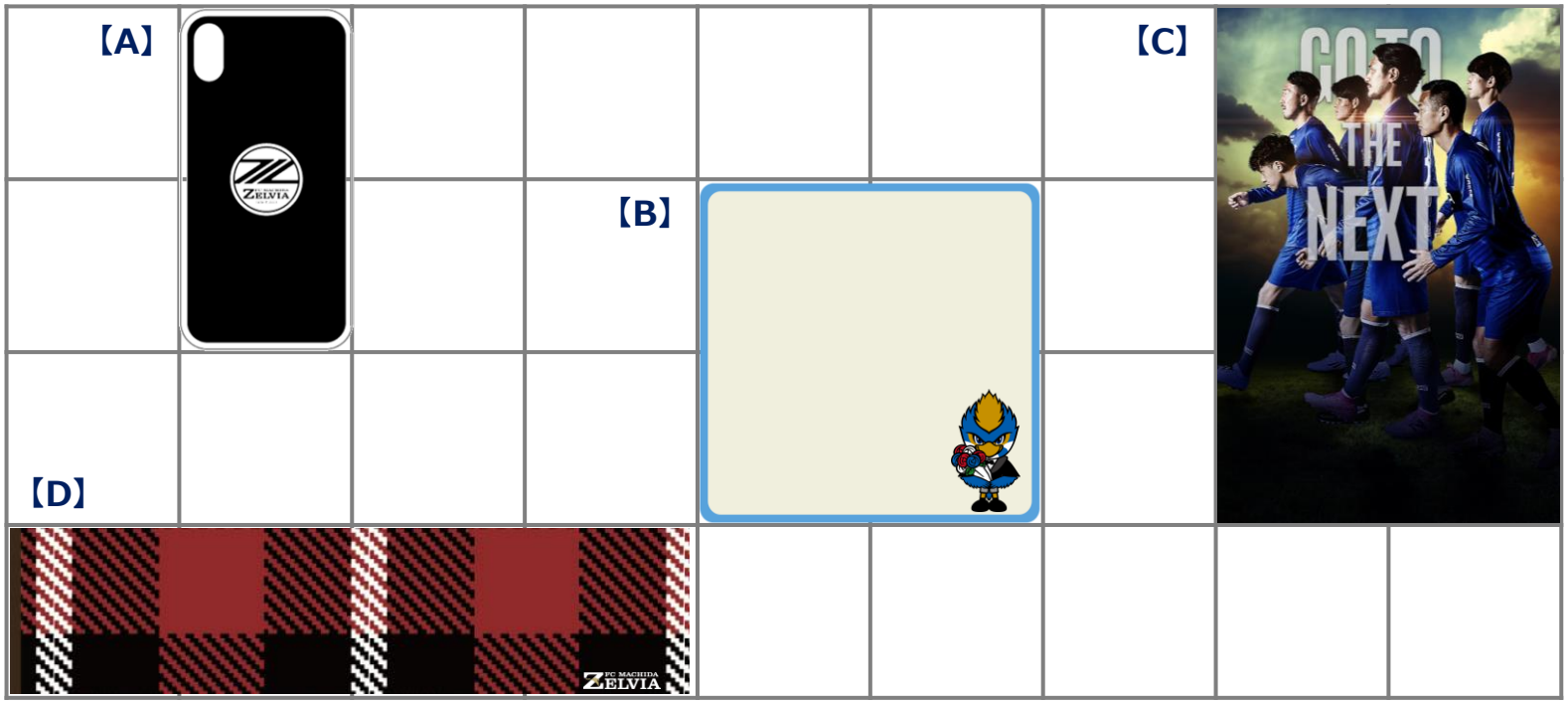

A・B・C・Dのなかで　1番広いものは　1番せまいものよりも　なんマス分　広いですか。
　しきも考えてみよう！

しき

6－2＝4

答え

4マス分広い